Herhalingsoefeningen meetkunde (december) NAAM: .....

1.

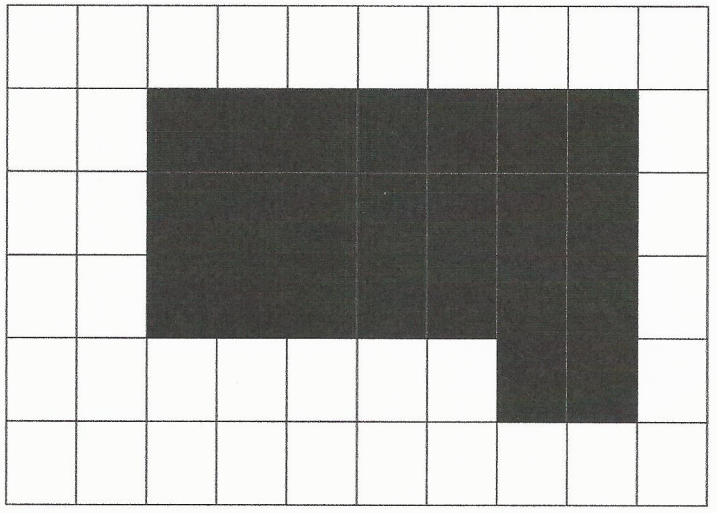

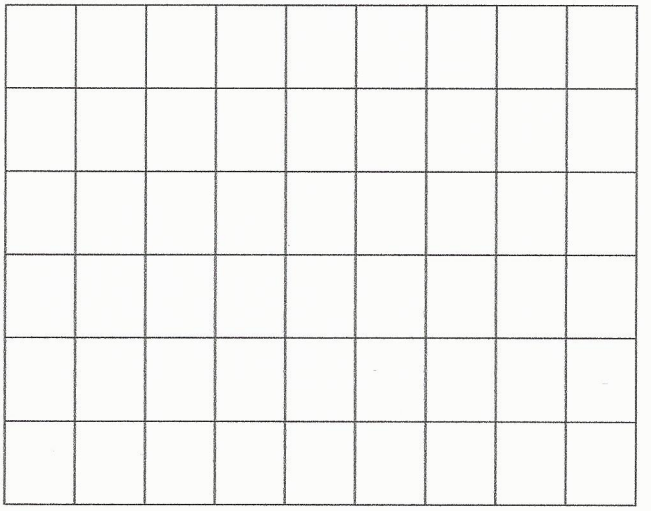

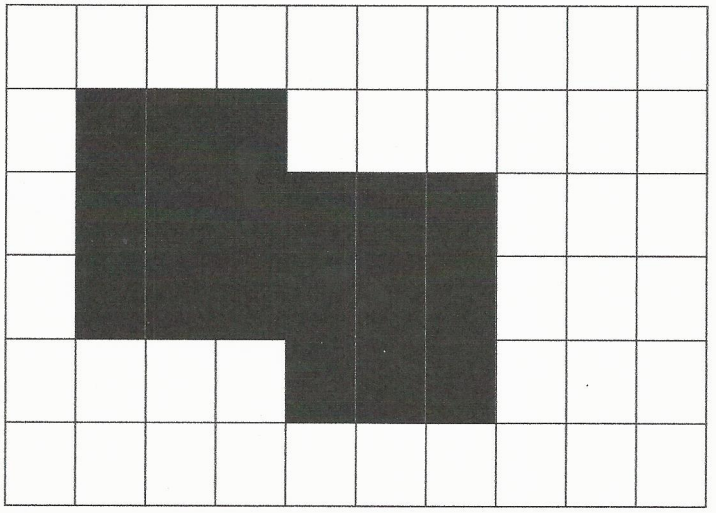

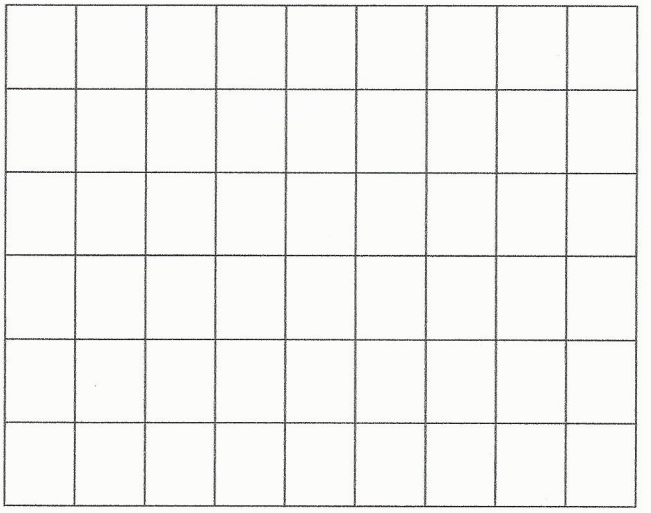

TEKEN rechts een figuur die gelijk is van vorm en van grootte.

2. Teken: in D5 een kerstbal

In E3 een kerstboom

In A4 een kerstsok

	A	B	C	D	E	F	G
1							
2							
3							
4							
5							

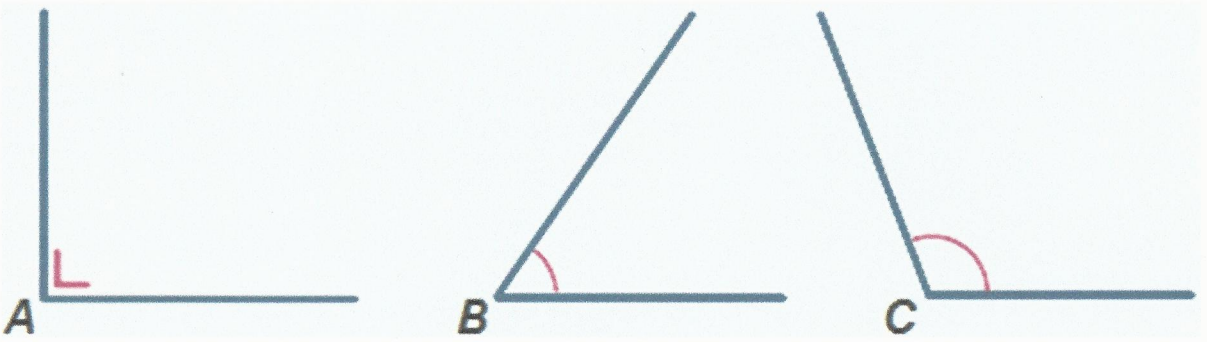

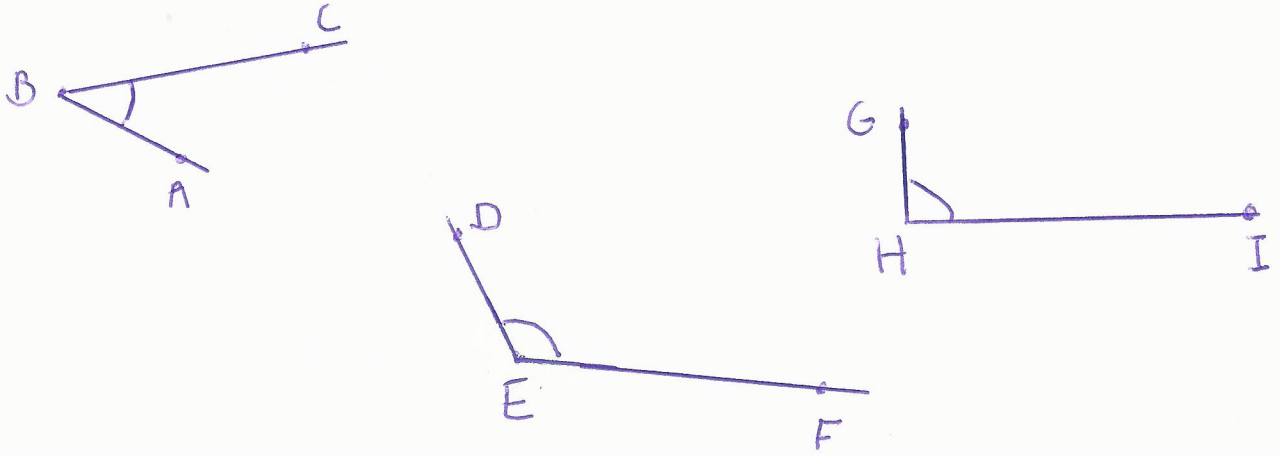

Benoem de volgende hoeken:

A is een ..... B is een ..... C is een .....

Teken en benoem:

Een scherpe hoek $\widehat{ABC}$	Een rechte hoek $\widehat{DEF}$	Een stompe hoek $\widehat{GHI}$

Welke hoek is de grootste? ..... Welke hoek is de kleinste? .....

3. Kleur en vul in.

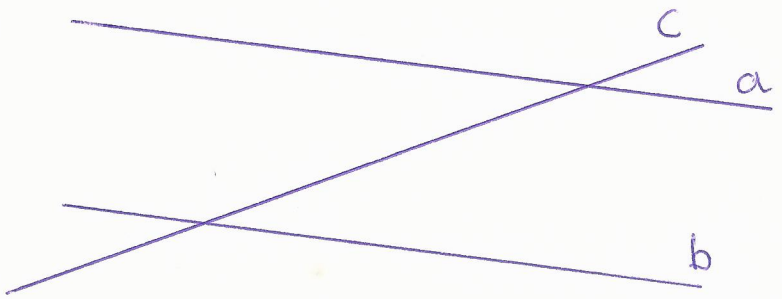

Overtrek de evenwijdige rechten met groen

a .... b

Overtrek de lijnstukken die loodrecht staan met blauw

z x

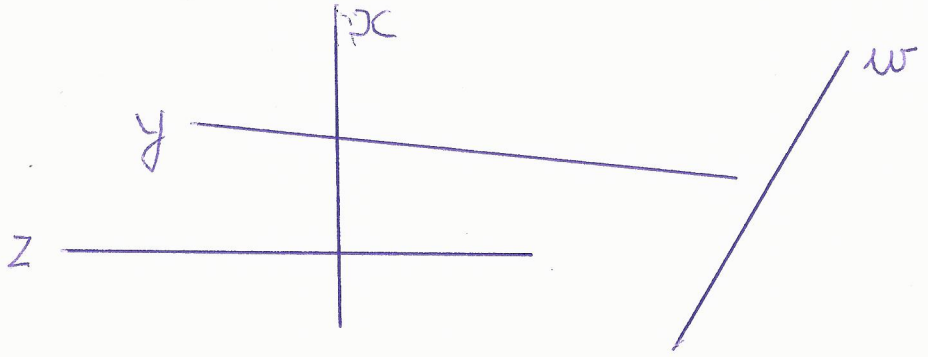

Teken een rechte b evenwijdig met rechte a door punt K

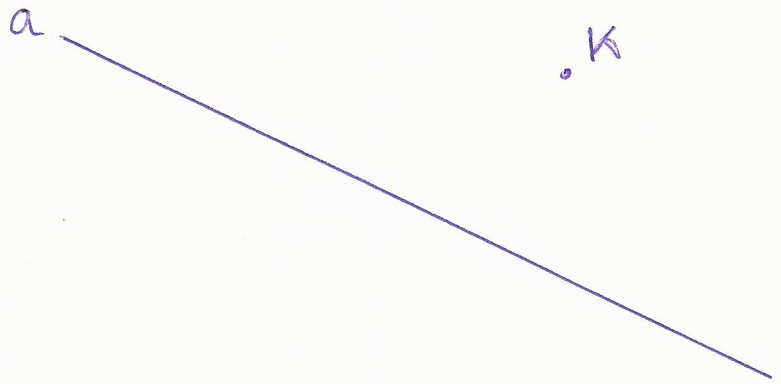

Teken een lijnstuk [AB] met een lengte van 10 cm. Teken hierbij een rechte c die loodrecht staat op [AB]